«СОБЕРИ ПАЗЛ»

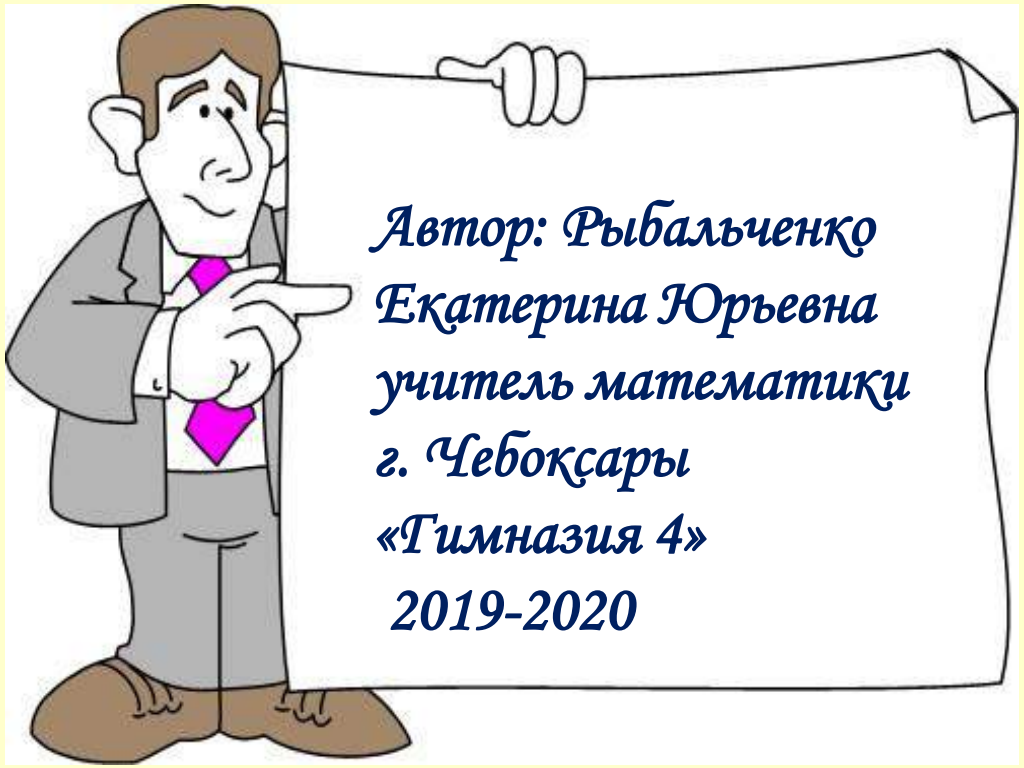

Автор: Рыбальченко Екатерина Юрьевна
учитель математики
г. Чебоксары
«Гимназия 4»
2019-2020

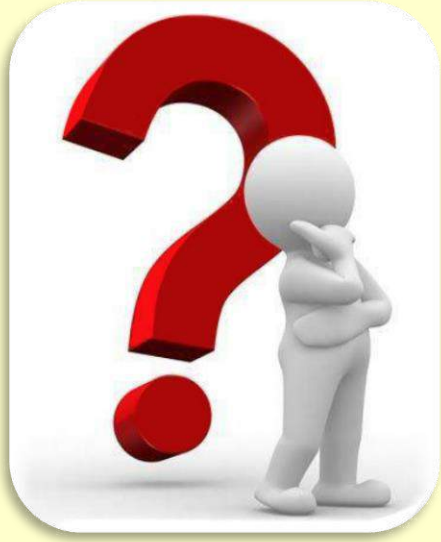

Дорогой друг!
Выполняй задания, находи правильный ответ среди предложенных, нажимай на него. С каждым, правильно решенным, примером будет открываться часть картинки.
Желаю удачи!

1.

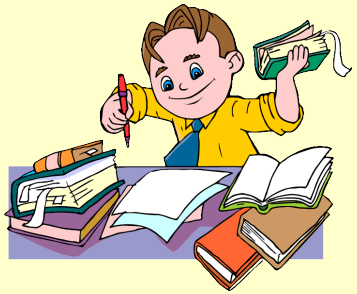

Является ли пара чисел (0;1) решением системы уравнений $\begin{cases} x^2 + y^2 = 1; \\ y - 2x = 1? \end{cases}$

1;0	0;1
1;2	2;1

2.

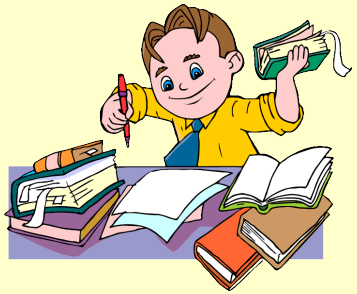

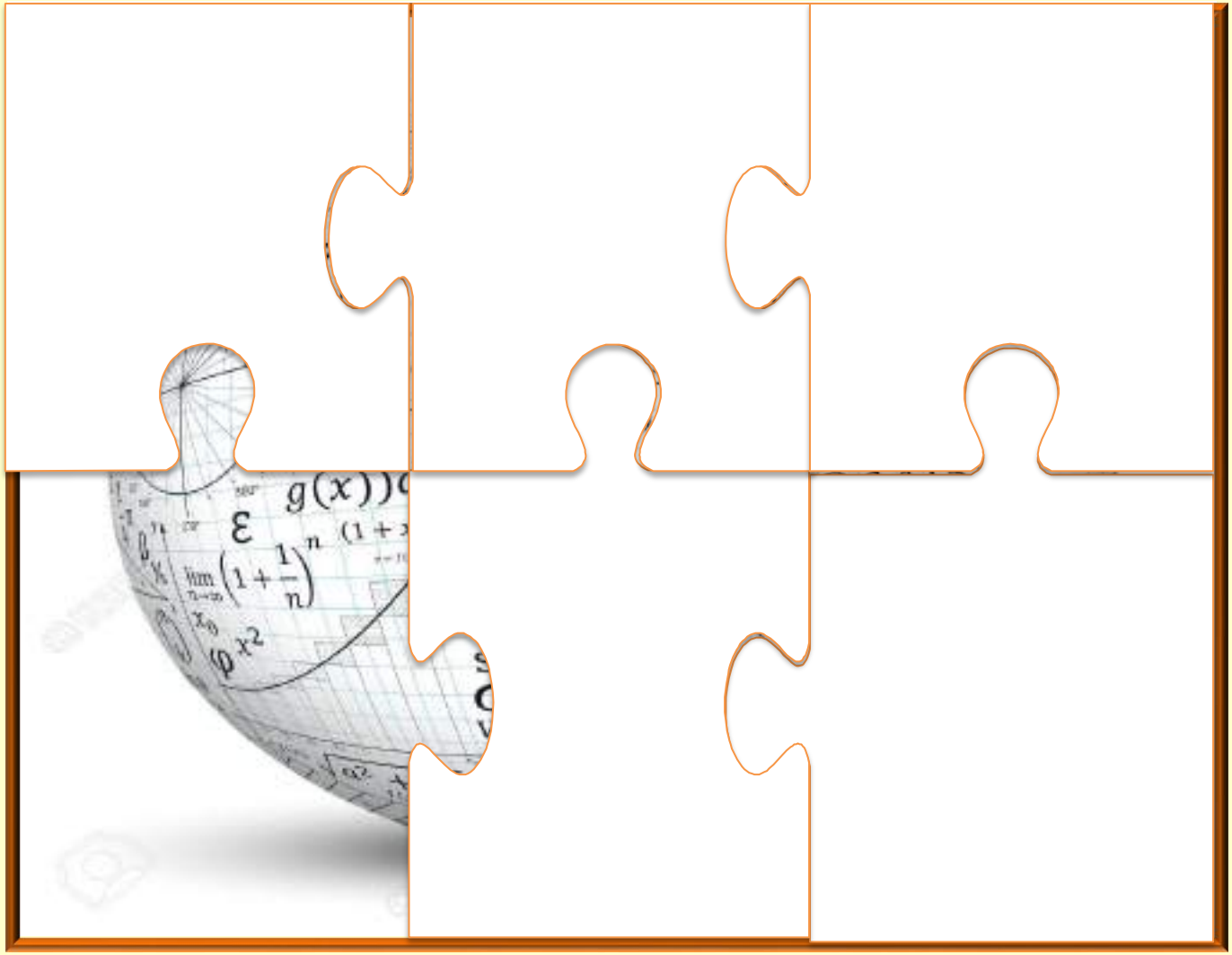

Является ли пара чисел (3;2) решением системы уравнений?

$$\begin{cases} 3x-4y=1 \\ 2x+y=8 \end{cases}$$

3;0	2;1
1;2	3;2

3.

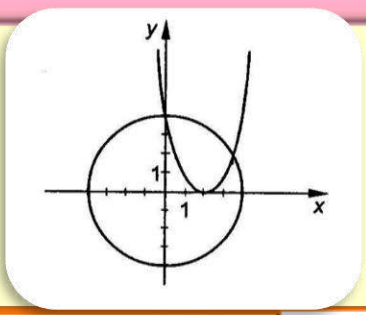

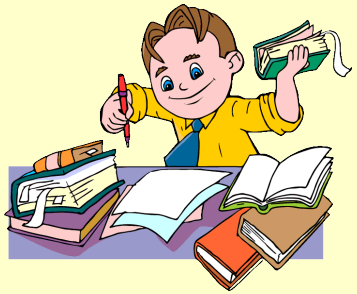

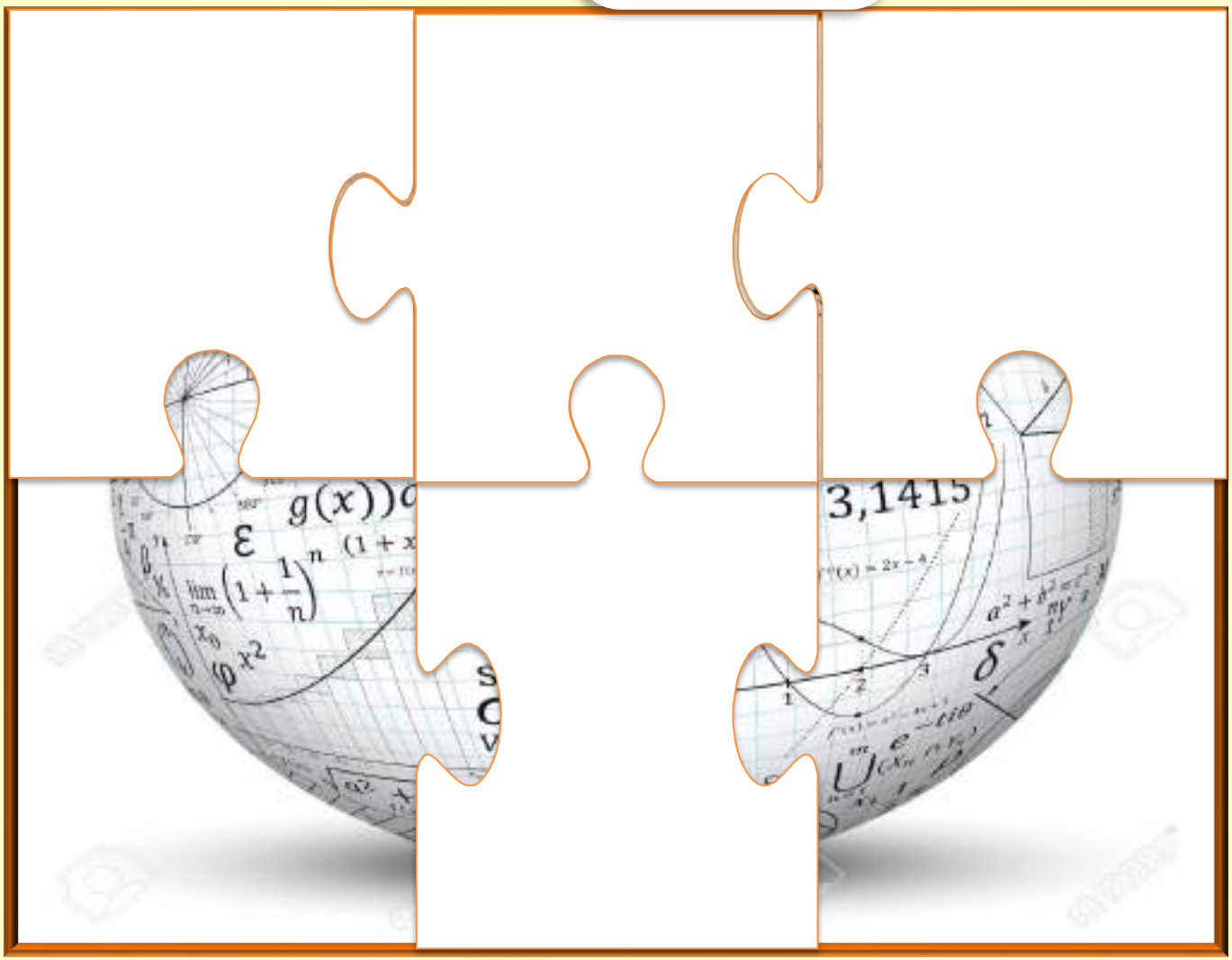

Сколько решений имеет система уравнений?

1	2
0	3

4.

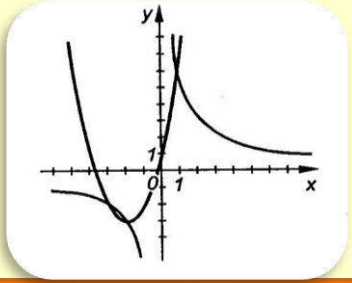

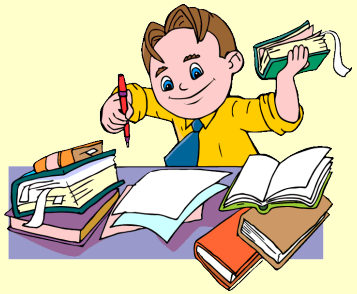

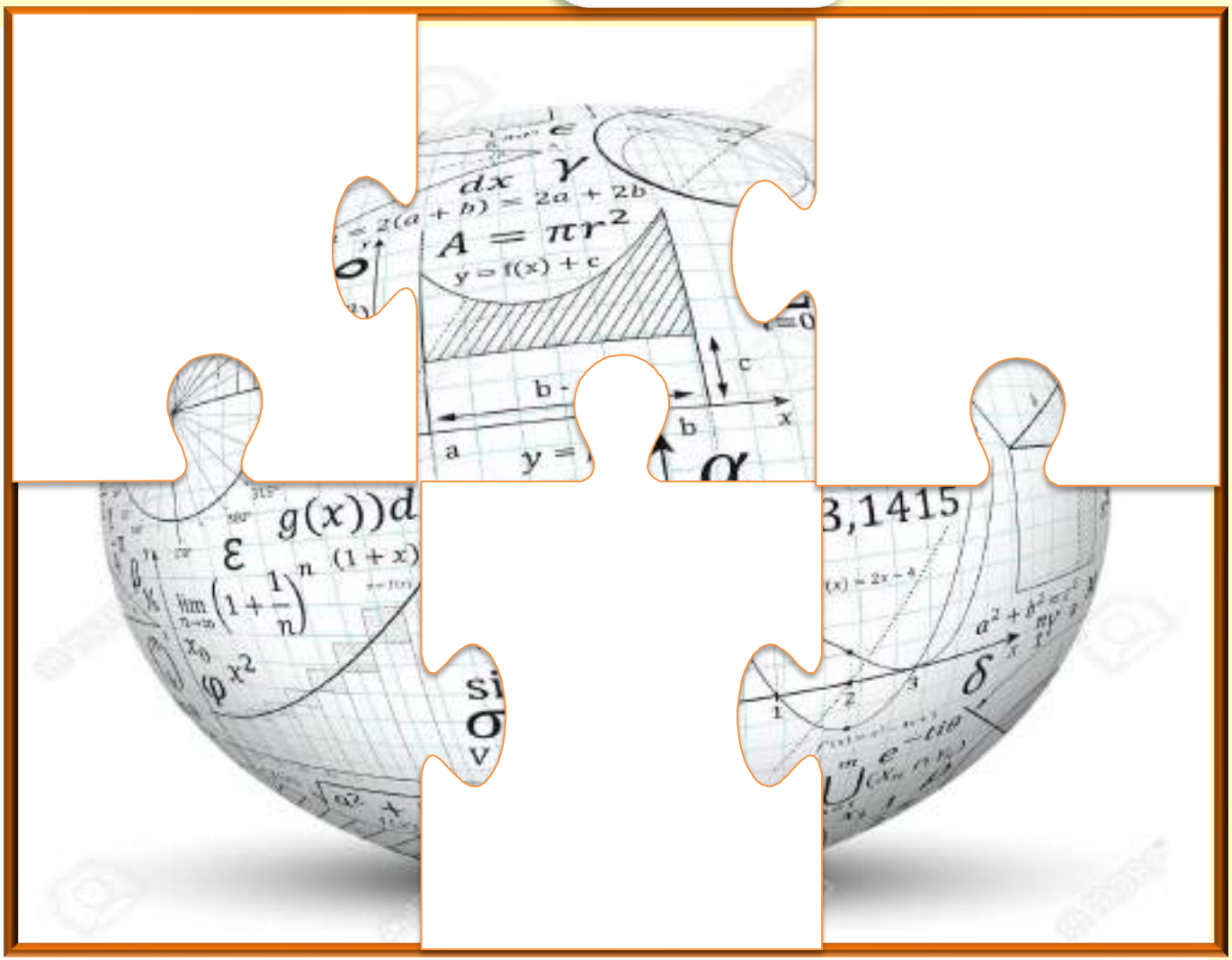

Сколько решений имеет система уравнений?

0	2
3	1

5.

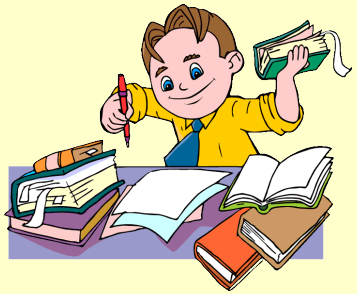

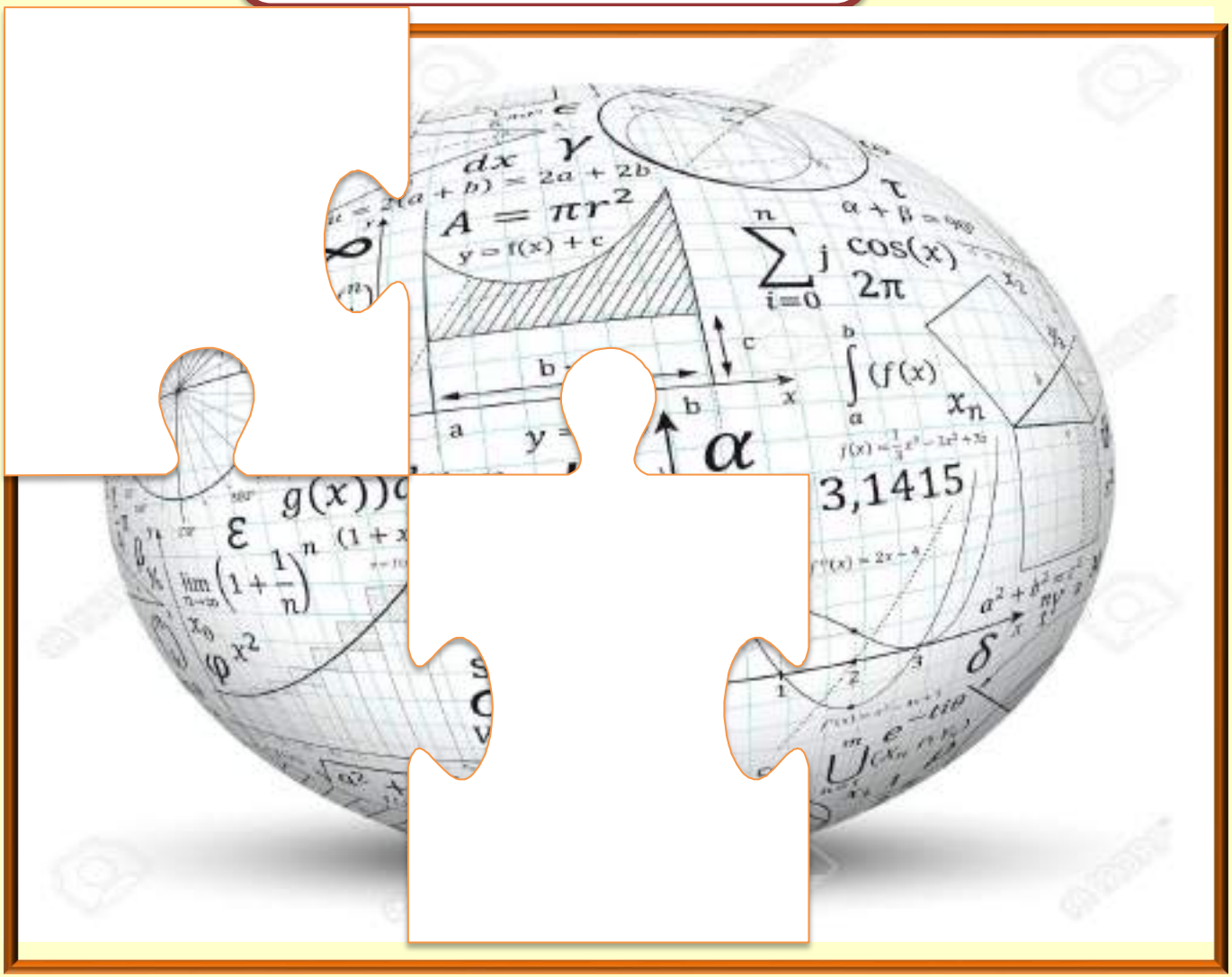

Решите систему уравнений $\begin{cases} x - y = 1 \\ x^2 + 2y = 6 \end{cases}$

(-3;-5) (2;0)	(4;5) (-2;-1)
(-4;-5) (2;1)	(-4;5) (-2;1)

6.

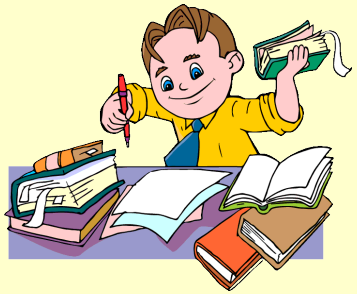

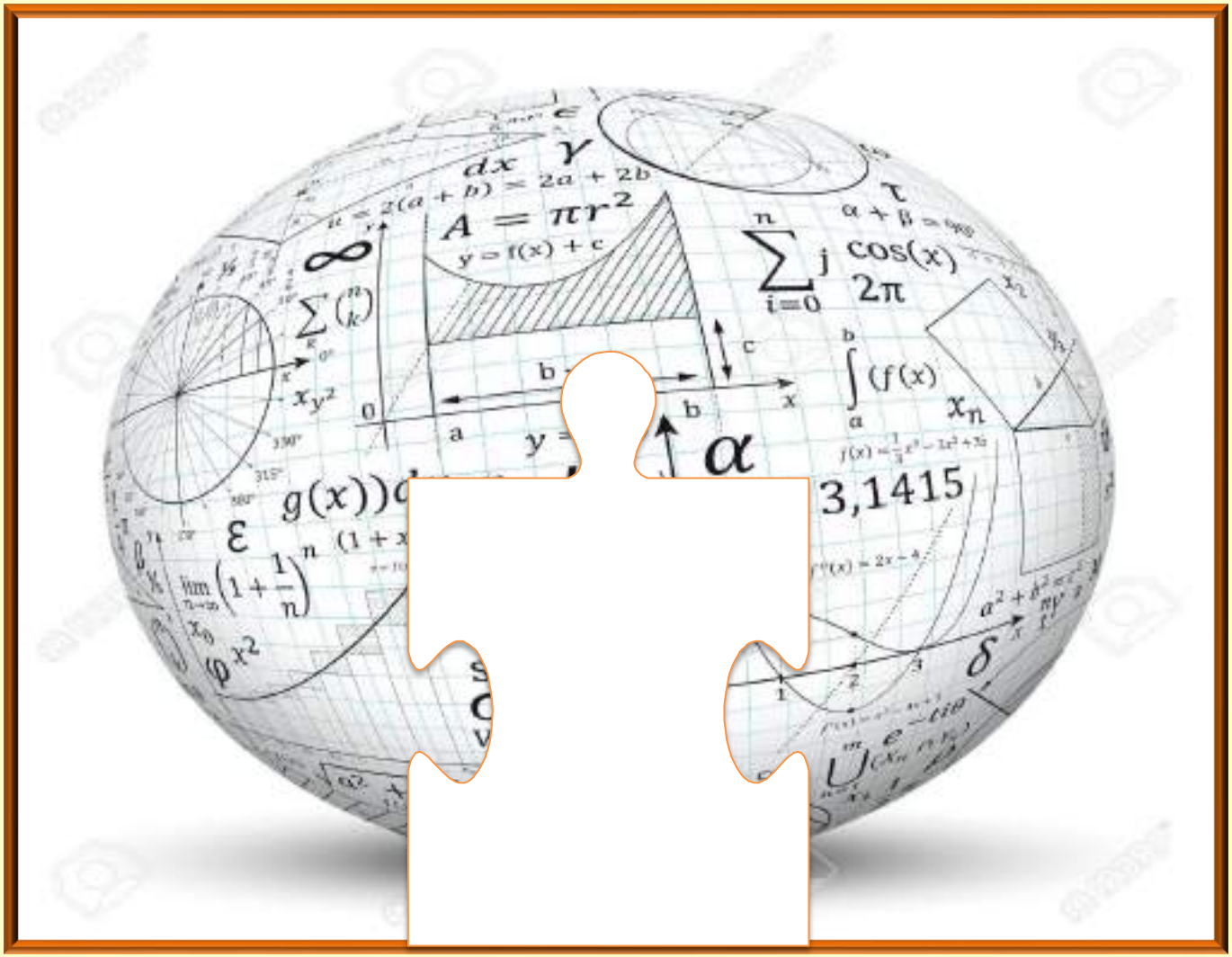

Решите систему уравнений

$$\begin{cases} 3x - 4y = 2 \\ 4x + y = 9 \end{cases}$$

(2;-1) (2;1)

(1;2) (-2;1)

Молодцы!

Вы справились!

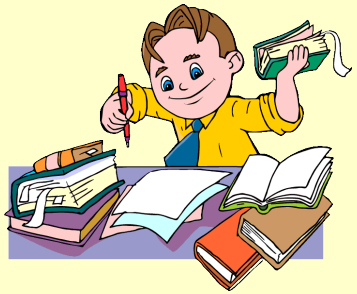

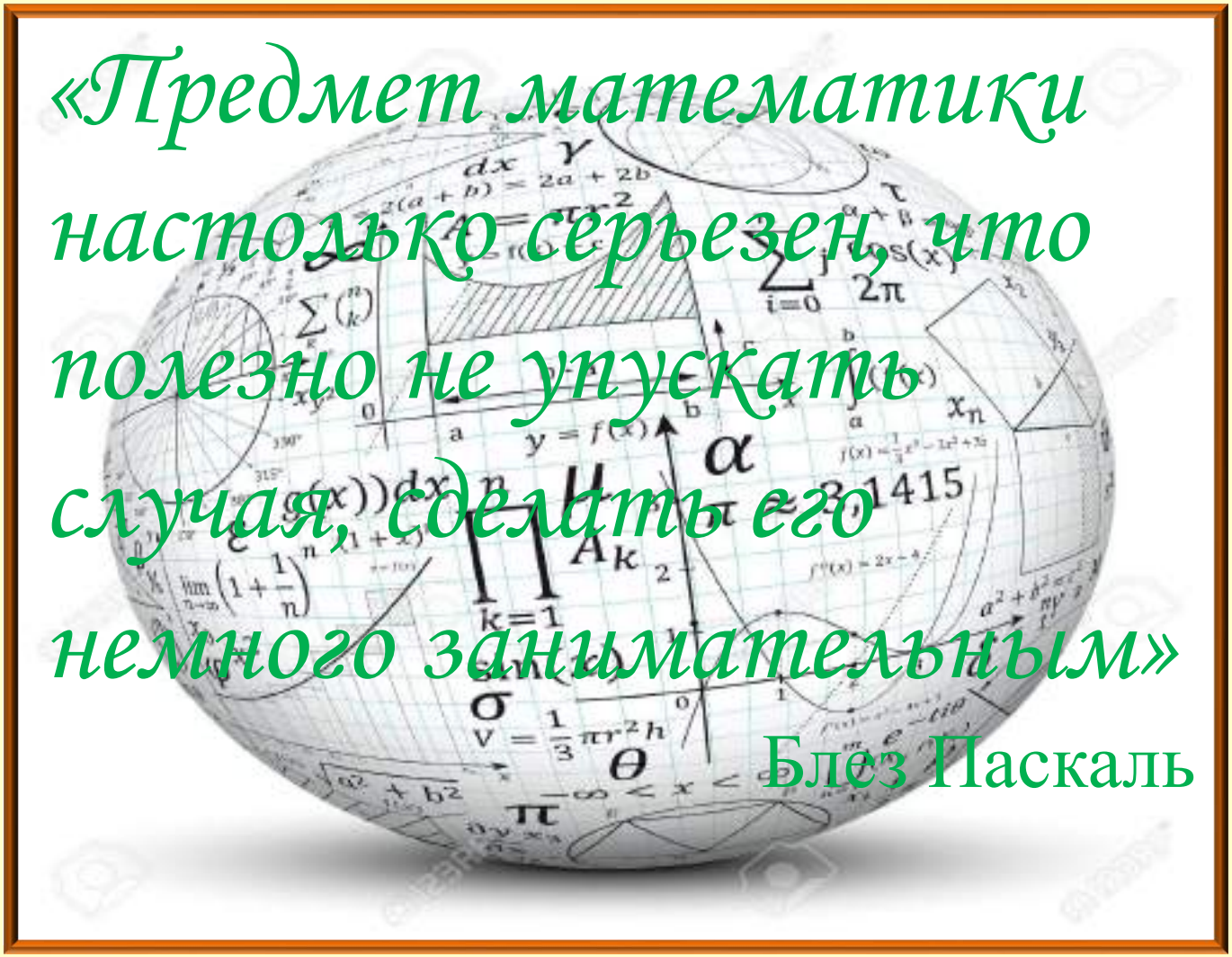

«Предмет математики настолько серьезен, что полезно не упускать случая, сделать его немного занимательным»

Блез Паскаль

Используемые источники:

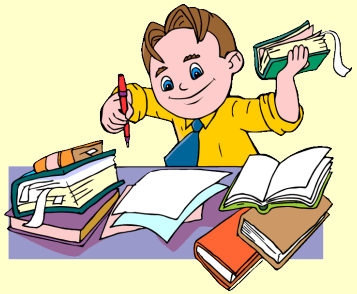

http://www.indezine.com/bank/puzzlepictures.html - шаблон пазлов

http://img0.liveinternet.ru/images/attach/b/4/112/842/112842312_6d94bbadd83c613892d4ae50ab8a8752.jpg